בס"ד

קבוצות דומינו

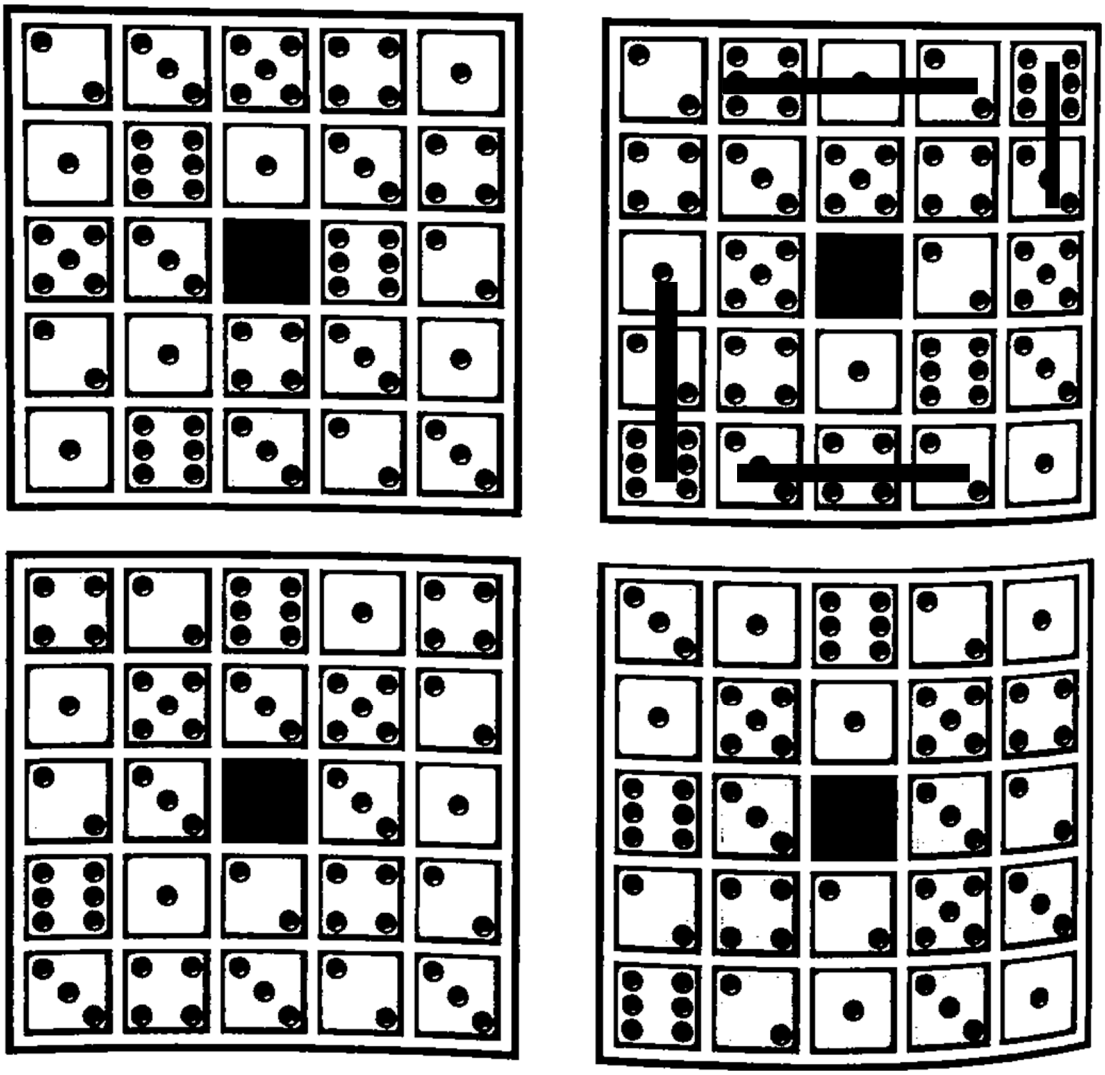

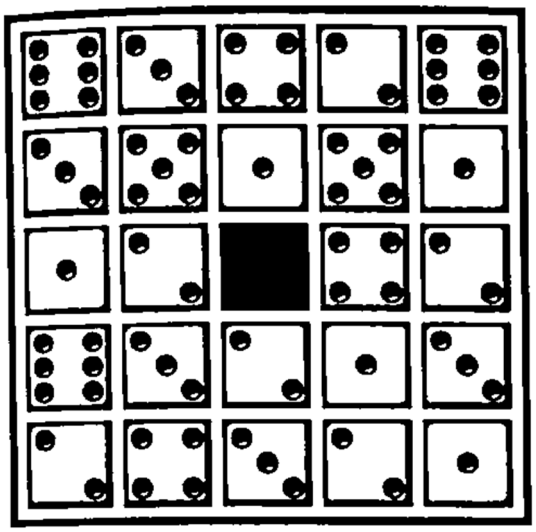

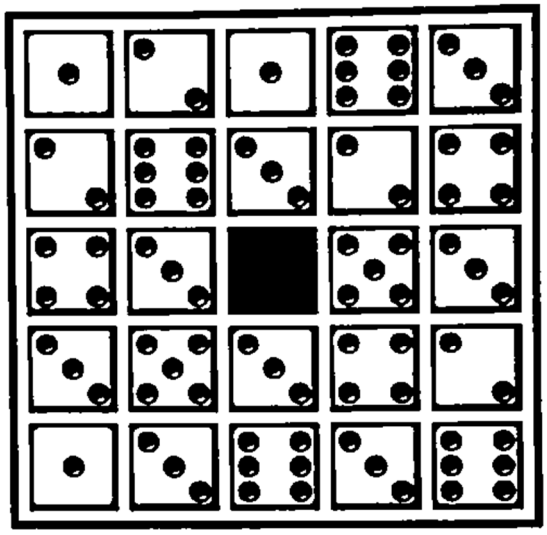

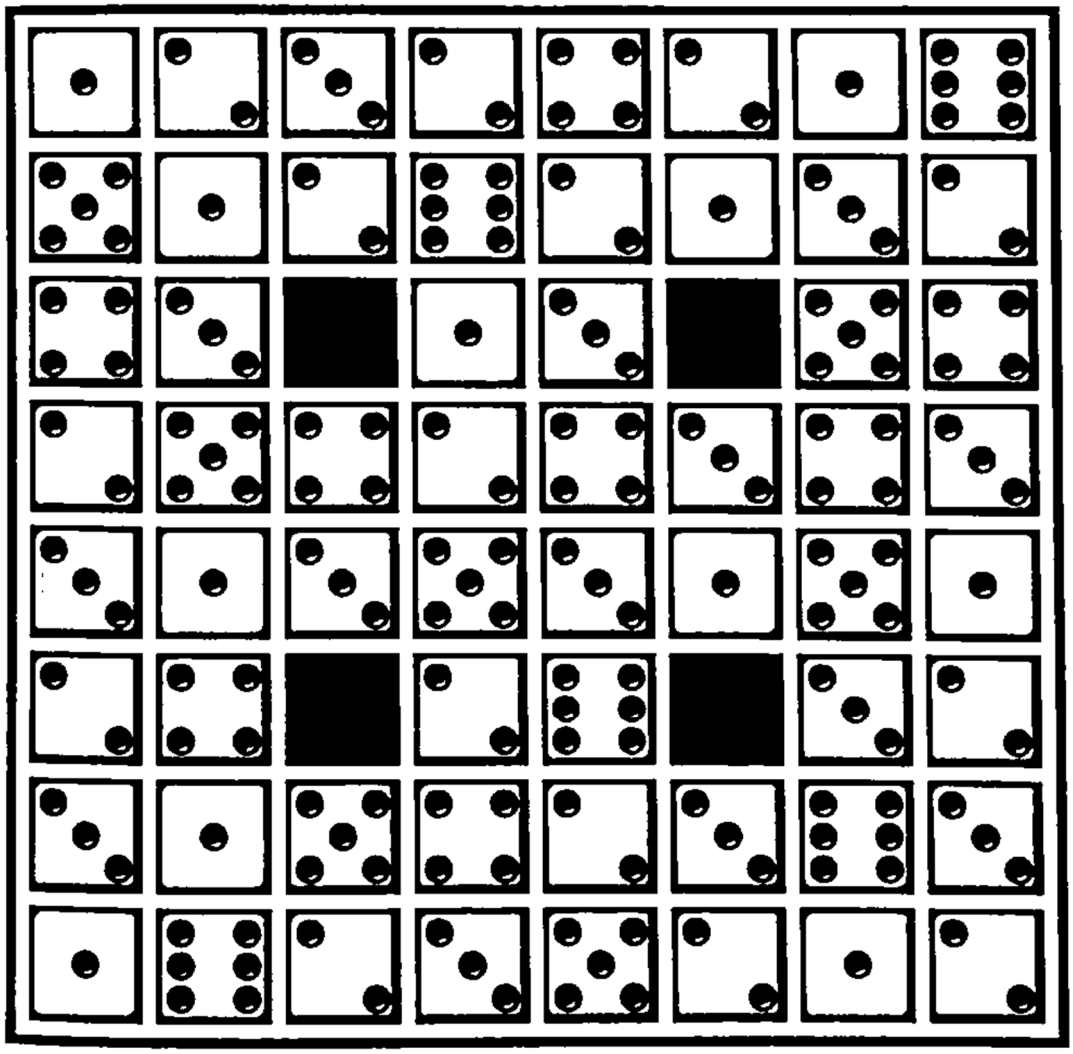

שימו לב. עליכם לחלק את התשבצים של הדומינו לחלקים, כך שבכל חלק ישנו סך השווה למס' 9.

הנה שימו לב לתשבץ הימני העליון. סימנתי חלק מהפתרון!

ממשיכים עם הדומינו

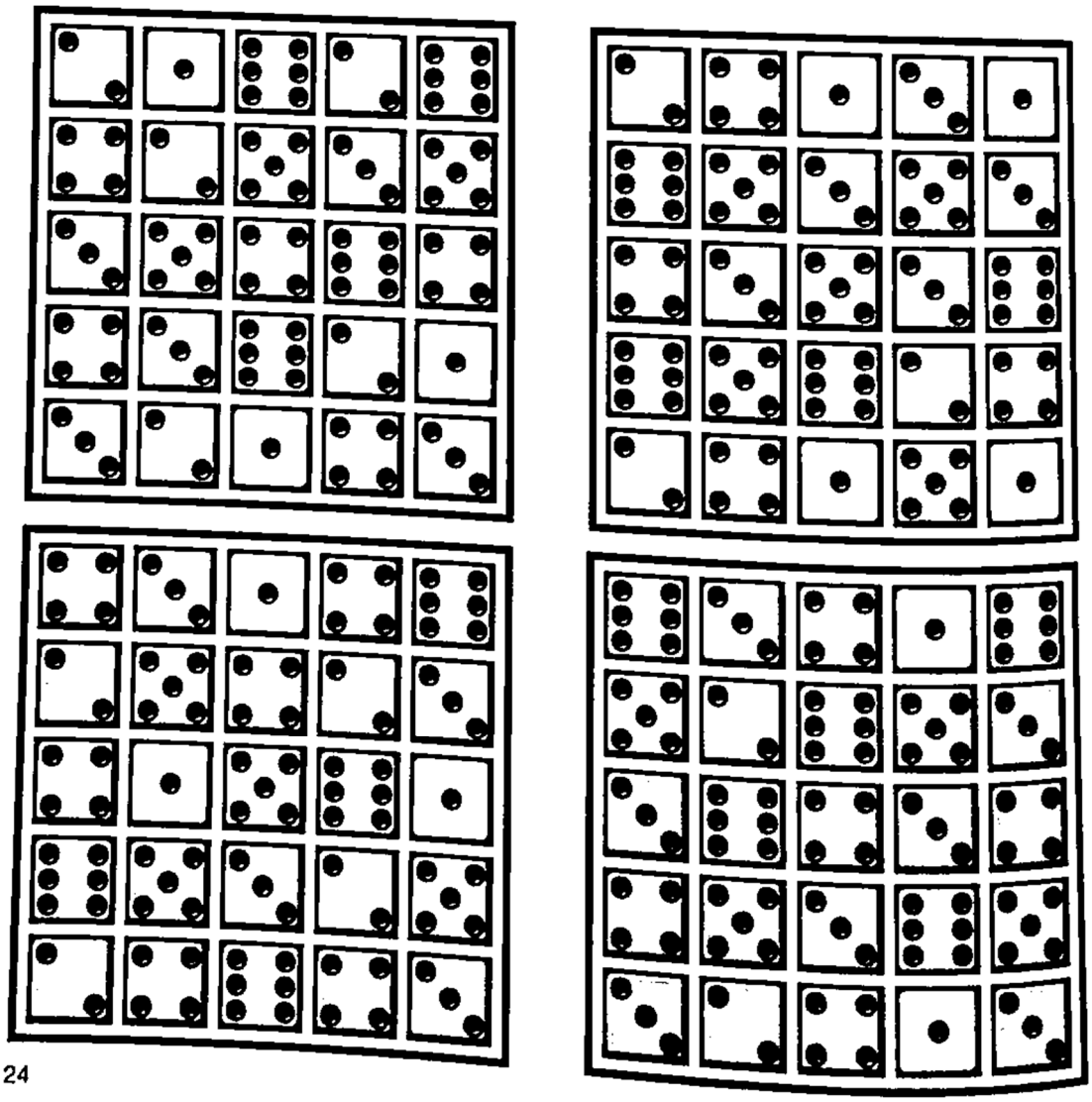

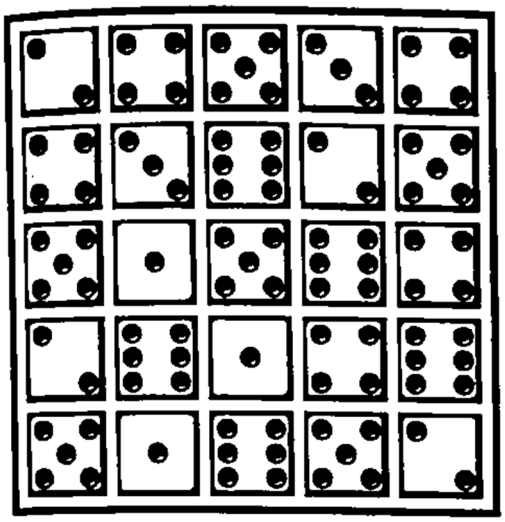

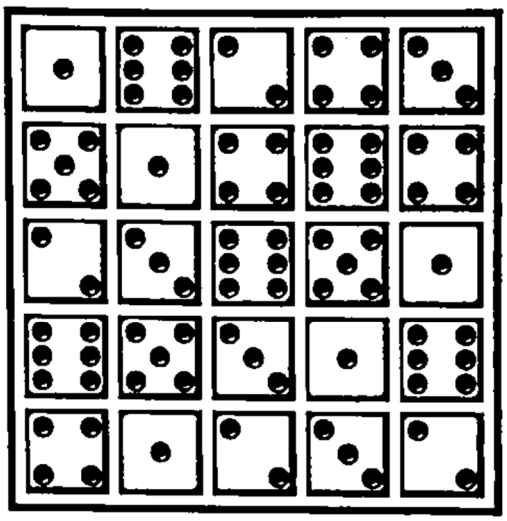

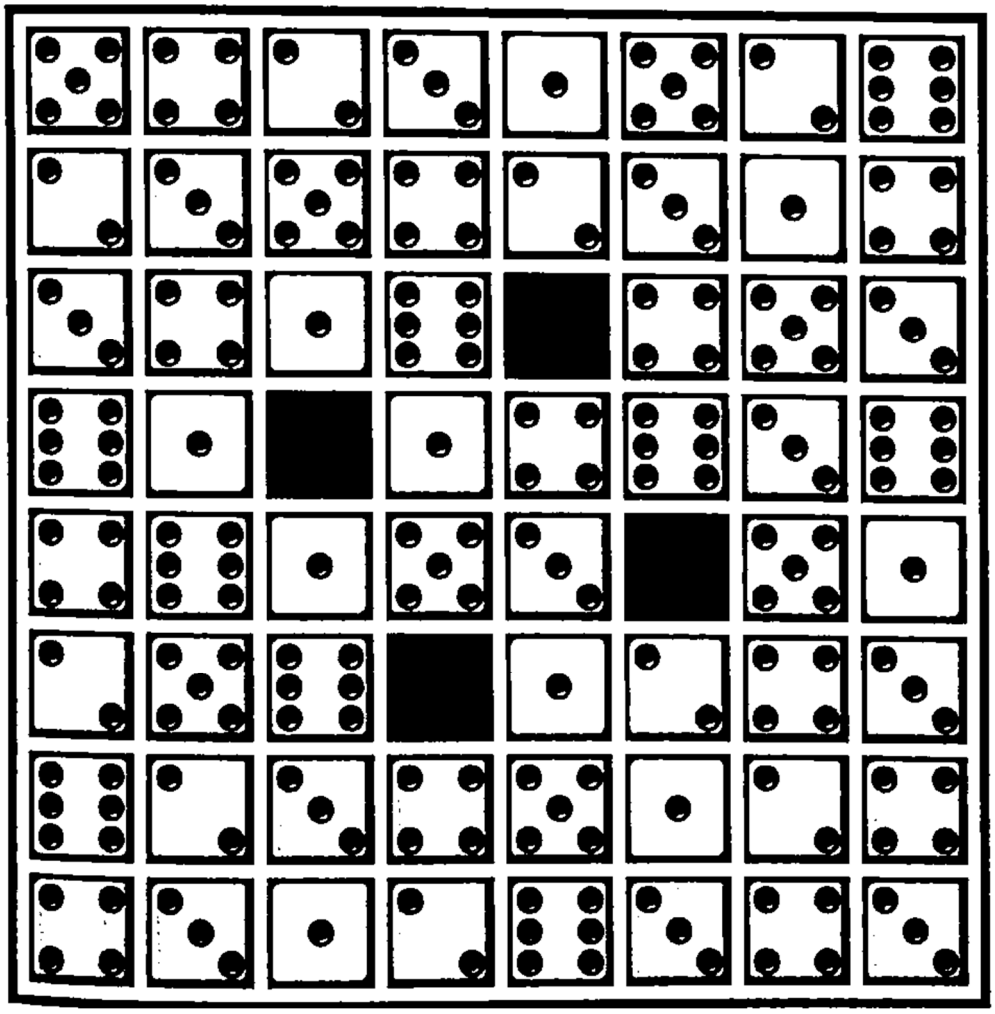

והפעם תצטרכו לחלק את התשבצים לקבוצות של 7 או 11 כלומר שכל קחו את כל התשבץ וחלקו אותו לחלקים חלקים , ובכל קבוצה מצרפים מספר קוביות השוות ל7 או ל11, כל תשבץ יכול להיות מורכב מחלקים השווים 7 או הכל 11 או שילוב של חלק 11 וחלק 7!

בהצלחה!